1. Zeichne die Zeiger richtig ein.
2. Übersetze die Uhrzeiten ins Englische.

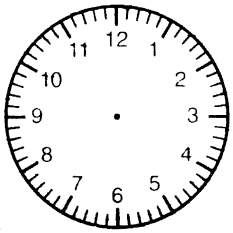	4 Uhr	
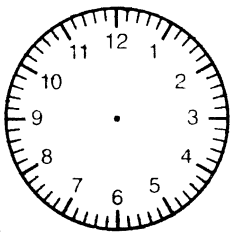	Viertel vor 6 Uhr	
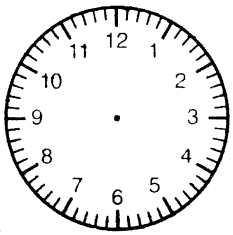	Viertel nach 8 Uhr	
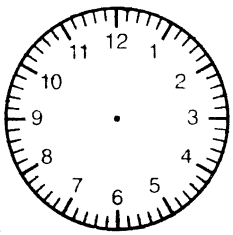	Halb 5 Uhr	
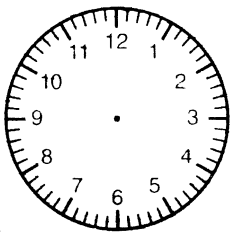	10 Minuten nach 9 Uhr	
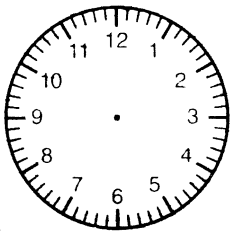	10 Minuten vor 7 Uhr	
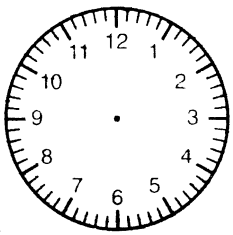	20 Minuten nach 2 Uhr	